Т-09 7 17б

ВОПРОСЫ, КЕЙС

ОБЩИЕ ВОПРОСЫ:

1б

Вопрос 1. Определите, к какому типу по предмету труда относится профессия «ШАХТЕР». *Выберите правильный ответ (поставьте отметку в квадрате справа):*

- А) человек - человек ☐
- Б) человек - знак ☐
- В) человек - машина ☑
- Г) человек - природа ☐
- Д) человек - художественный образ ☐

1б

Вопрос 2. Автомат - устройство, выполняющее по заданной программе без непосредственного участия человека все операции в процессе преобразования, передачи использования энергии, материалов или информации.

Определите в списке все бытовые автоматы *(поставьте отметку в соответствующих квадратах):*

- А) холодильник ☑
- Б) бетономешалка ☐
- В) стиральная машина ☑
- Г) автомобиль ☐
- Д) робот-пылесос ☑

1б

Вопрос 3. В городе N проживает семья из шести человек. Папа работает водителем и получает заработную плату в размере 80000 руб, мамина зарплата составляет 46000 рублей. Дочь учится на 1 курсе ВУЗа и получает стипендию 3000 рублей. Сын учится в 8 классе. Дедушка и бабушка - пенсионеры, оба получают пенсию по 30000 рублей. **Посчитайте доход на одного человека в этой семье.**

0б

Ответ 31 500 р.

Вопрос 4.

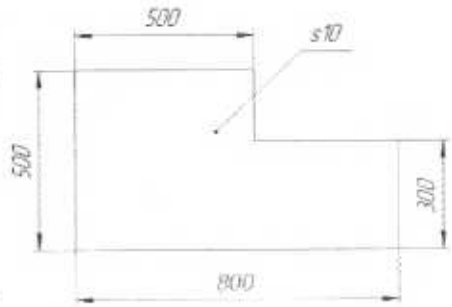

Серёжа выпилил из фанеры деталь. Толщина фанеры, из которой выпилена деталь, равна 10 мм. На чертеже размеры указаны в миллиметрах. Плотность фанеры равна 725 г/дм3.

Определите массу детали в граммах

1б

Ответ _____

Вопрос 5. Определите, к какому типу по предмету труда относится профессия «УЧИТЕЛЬ». *Выберите правильный ответ (поставьте отметку в квадрате):*

- А) человек - человек ☑
- Б) человек - знак ☐
- В) человек - машина ☐
- Г) человек - природа ☐
- Д) человек - художественный образ ☐

СПЕЦИАЛЬНЫЕ ВОПРОСЫ:

0б

Вопрос 6. Выберите специальности, участвующие в процессе швейного производства одежды. *Выберите ВСЕ правильные ответы (поставьте отметки в квадратах):*

- А) столяр ☐
- Б) швея ☑
- В) дизайнер ☑
- Г) конструктор ☐
- Д) технолог ☐
- Е) закройщик ☑
- Ж) фрезеровщик ☐

0б

Вопрос 7. Выберите верное утверждение *(поставьте отметку в квадрате):*

- А) Во время работы за швейным оборудованием волосы должны быть убраны. ☒
- Б) во время работы за швейным оборудованием волосы должны быть закрыты головным убором специального назначения. ☑
- В) Во время работы за швейным оборудованием допускается работать с распущенными волосами ☐
- Г) К работе за швейным оборудованием не допускаются люди с длинными волосами. ☐

1б

Вопрос 8.

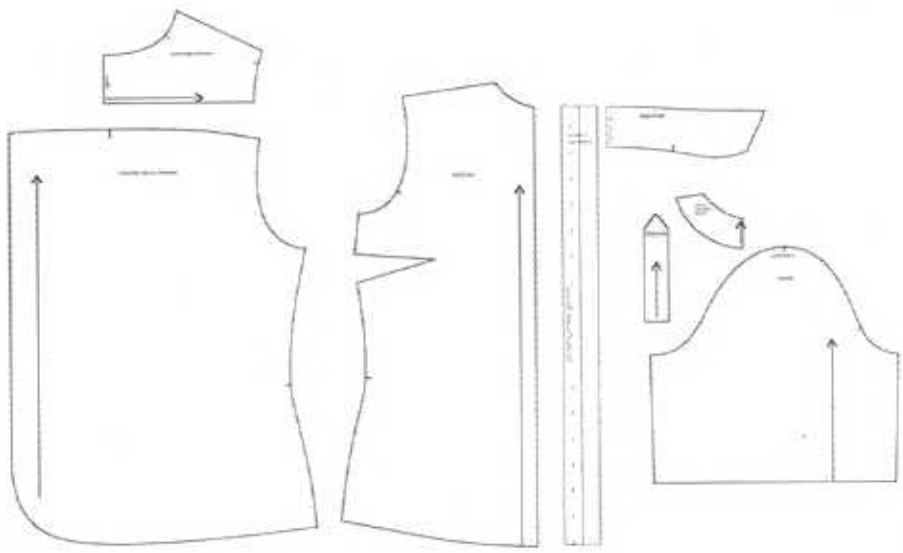

Выберите из предложенных вариантов название изделия, к которому относится предложенное изображение деталей кроя.

Поставьте отметку в квадрате:

- А) платье ☐
- Б) жакет ☒
- В) рубашка ☑
- Г) брюки ☐

ВОПРОСЫ, КЕЙС

0б

Вопрос 9. Сформируйте последовательность выполнения операций для подготовки материала к раскрою:

Расставьте в правильном порядке (впишите соответствующую цифру от 1 до 4):

А) декотирование материала [4]

Б) просмотр материала [1]

В) выравнивание материала на поверхности стола относительно края стола в соответствие с запланированным принципом кроя (в сгиб, в разворот) [2]

Г) выполнение раскладки лекал [3]

0б

Вопрос 10.

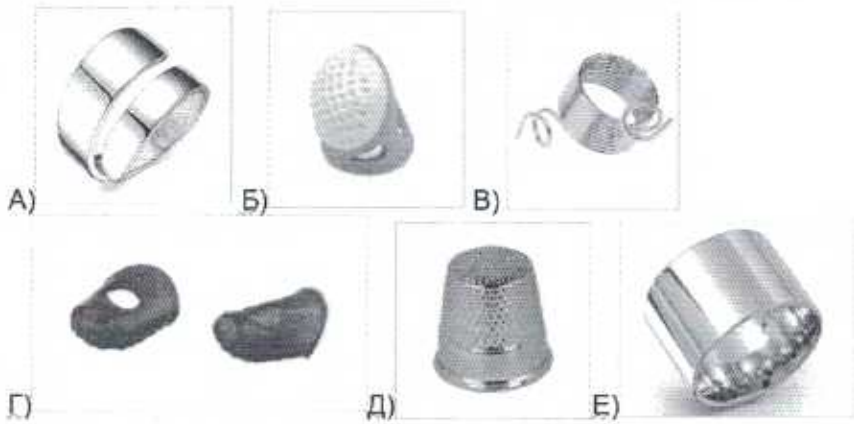

Выберите из предложенных изображений наперстки.

Выберите ВСЕ правильные ответы (поставьте отметки в квадратах):

А) ☐

Б) ☑

В) ☐

Г) ☑

Д) ☑

Е) ☐

1б

Вопрос 11. Продолжите определение: *Распарыватель /вспарыватель – это…*

Ответ инструмент для распарывания швов

0б

Вопрос 12. Процесс влажно-тепловой обработки с целью исключения усадки ткани в процессе пошива и ношения — это… *Выберите правильный ответ (поставьте отметку в квадрате справа):*

А) колондрование ☑

Б) дублирование ☐

В) замачивание ☐

Г) декотирование ☐

0б

Вопрос 13. Расставьте по порядку этапы работы над швейным изделием *(впишите соответствующую цифру от 1 до 4):*

А) пошив [3]

Б) сметывание [2]

В) раскрой [1]

Г) декотирование материала [4]

1б

Вопрос 14. Выберите из предложенных вариантов карман-портфель.

Выберите правильный ответ (поставьте отметку в квадрате справа):

А) ☐

Б) ☐

В) ☐

Г) ☑

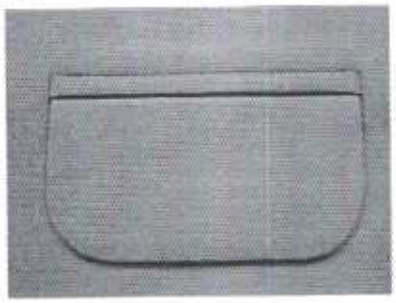
А)

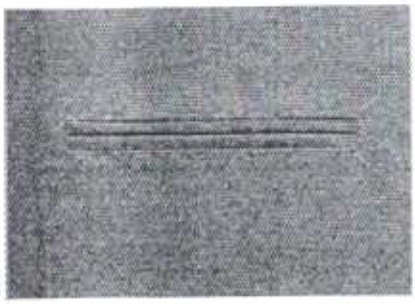
Б)

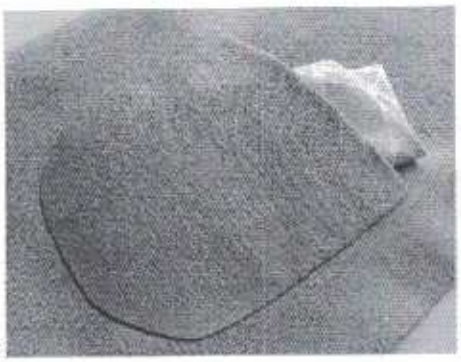
В)

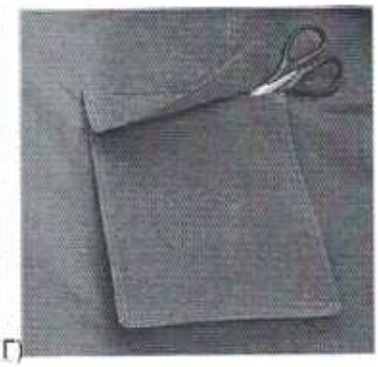
Г)

0б

Вопрос 15.

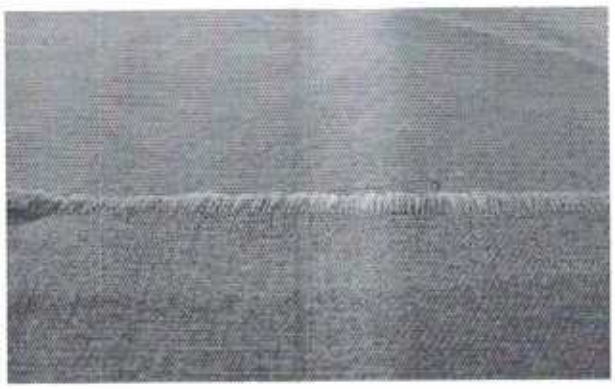

Как называется данная часть материала?

Выберите правильный ответ (поставьте отметку в квадрате справа)

А) кромка ☐

Б) бахрома ☑

В) долевая ☐

1б

Вопрос 16.

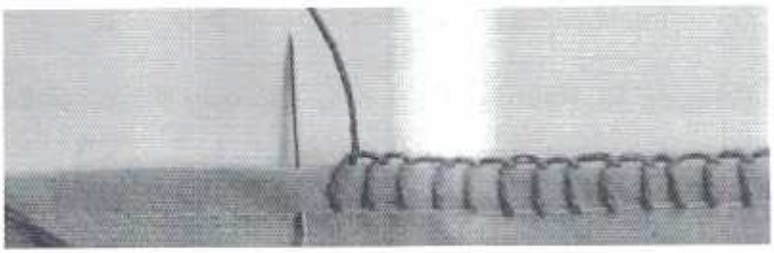

Определите способы обработки края материала представленного на рисунке. *Выберите правильный ответ (поставьте отметку в квадрате справа)*

А) ручной способ обработки ☐

Б) машинный способ обработки ☐

В) комбинированный метод обработки (ручной + машинный) ☑

1б

Вопрос 17. Сметывание — это…

Выберите правильный ответ (поставьте отметку в квадрате справа)

А) Временное соединение деталей швейного изделия ручным способом ☑

Б) Итоговое соединение деталей швейного изделия после примерки ☐

В) Соединение деталей швейного изделия комбинированным способом (ручные швы + машинные швы) ☐

1б

Вопрос 18. Долевая нить — это…

Выберите правильный ответ (поставьте отметку в квадрате справа)

А) нить основы, идущая по направлению работы ткацкого станка вдоль ☑

Б) более плотные нити, идущие по краям материала ☐

В) центральная нить в ткани, определяющая середину ☐

1б

Вопрос 19. Вставьте пропущенное слово

… - это специалист который изготавливает по индивидуальным заказам швейные изделия различных ассортиментных групп и назначения, производит ремонт и переделку изделий, выполняя работы различной степени сложности - как ремонт и пошив изделий из простых в обработке материалов, так и эксклюзивных изделий со сложными отделками.

Ответ портной

1б

Вопрос 20. Напишите свой вариант ответа.

Основным вкладом Габриэль Шанель в женскую моду стало простое коктейльное платье, которое до сих пор считается основным элементом гардероба любой женщины. Она создала его в 1926 году. Это решение получило название «…».

Ответ ЧЕРНОЕ МАЛЕНЬКОЕ ПЛАТЬЕЦЕ

12б

КЕЙСОВОЕ ЗАДАНИЕ.

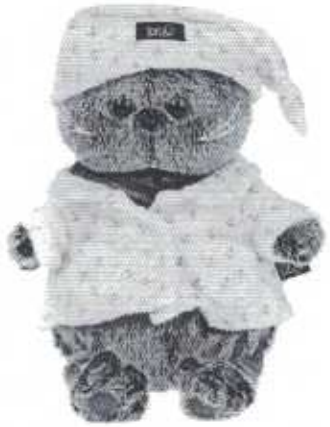

Кот Басик – игрушечный кот, которого выпускает российский производитель Budi Basa. Компания вышла на отечественный рынок в 2011 году, в то же время на полках магазинов появилась первая игрушка под этим брендом – шотландский дымчатый кот, которого назвали Басиком.
Компания объявила конкурс на создание нового дизайна игрушки и предоставляет материалы для создания прототипа молодым авторам.
Вы принимаете участие в конкурсе по созданию нового вида Басика. Идея – «Басик в уютной пижамке».
На фото — пример «Басика в пижамке».

Задание 1: Разработайте идею и представьте свой эскиз новой модели «Басика в пижамке» в технике цветная графика на листе размера А4 (Шаблон-пустой лист на последней странице).
Вы можете использовать материалы: черный линер и маркер, цветные карандаши, маркеры, фломастеры, акварель, кисти, емкость для воды, простой карандаш, стирательная резинка, точилка.

Задание 2: Обоснуйте, какие ОСНОВНЫЕ и ДОПОЛНИТЕЛЬНЫЕ материалы могут быть использованы для производства вашей идеи «Басика в пижамке».

В таблице представлены разнообразные материалы для производства:

1	трикотаж	6	стразы	11	пуговицы
2	мех искуственный	7	глазки	12	нитки для шитья
3	синтипух	8	замша	13	носик
4	джинс	9	нитки толстые	14	флис
5	кожа	10	пайетки	15	фатин

Выберите из таблицы и запишите цифры соответствующих материалов и напишите обоснование своего выбора (что, зачем, почему вы выбрали?):

Ответ 3, 7, 8, 9, 11, 12, 13, 1, 14

3 - для набивки игрушки

7, 13, - оформление мордочки

8 - замша игрушка, для носа и ушек

9 - прошивать швы

11 - для пижамы

13 - пошив игрушки и пижамы

1 - пижама

14 - сама игрушка.

25

ВОПРОСЫ, КЕЙС

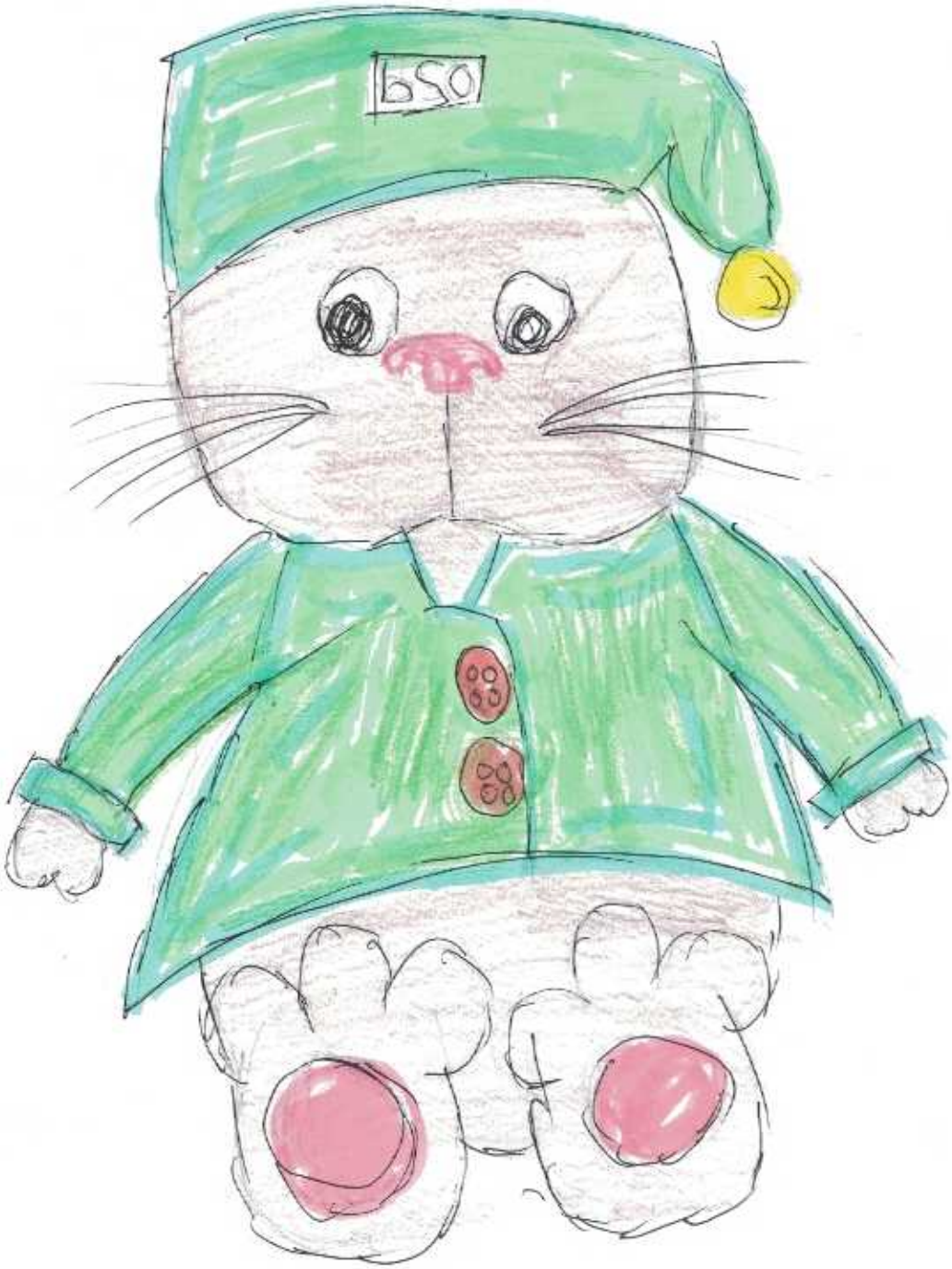

Шаблон для выполнения эскиза изделия по заданию в технике цветная графика.
Материалы: черный линер и маркер, цветные карандаши, маркеры, фломастеры, акварель, кисти, емкость для воды, простой карандаш, стирательная резинка, точилка.

35.

Участник _____